G5

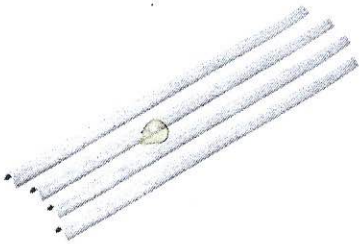

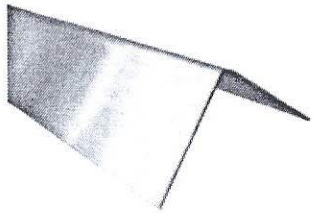

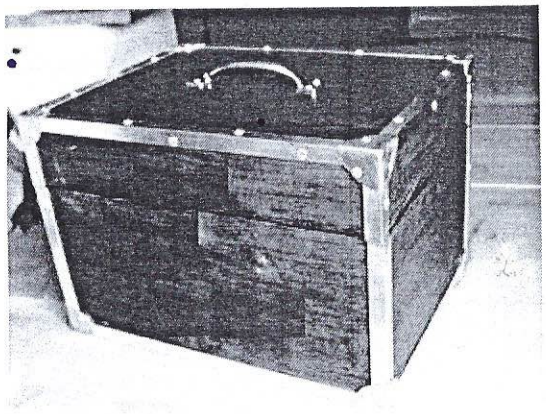

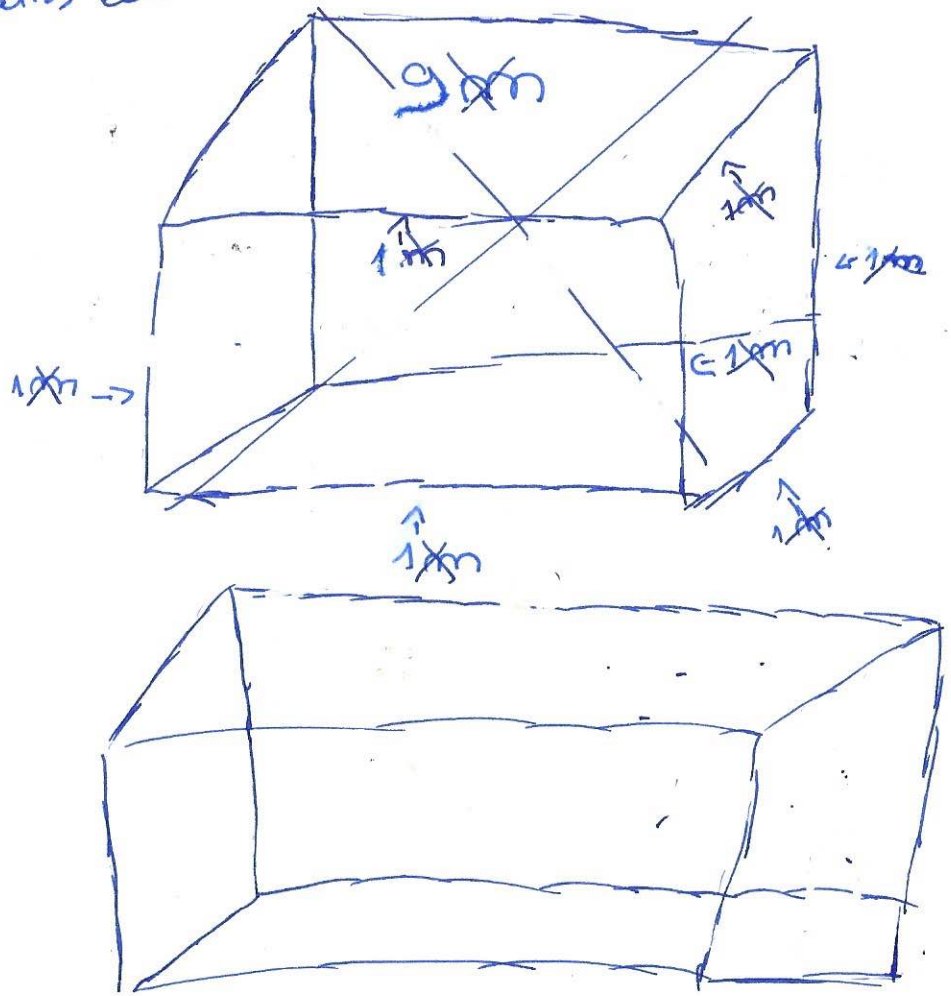

Enoncé :

Prénom : CM1

Brouillon élève

Je possède 4 cornières de 1m de long chacune avec lesquelles je veux fabriquer l'armature métallique d'une caisse.

Quelles seront les dimensions de la caisse ?

La dimensions est de

Cornières :

Caisse :

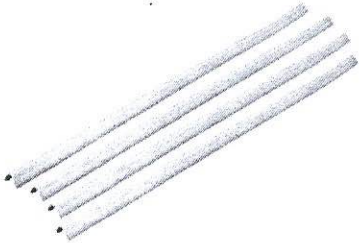

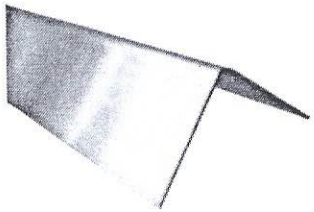

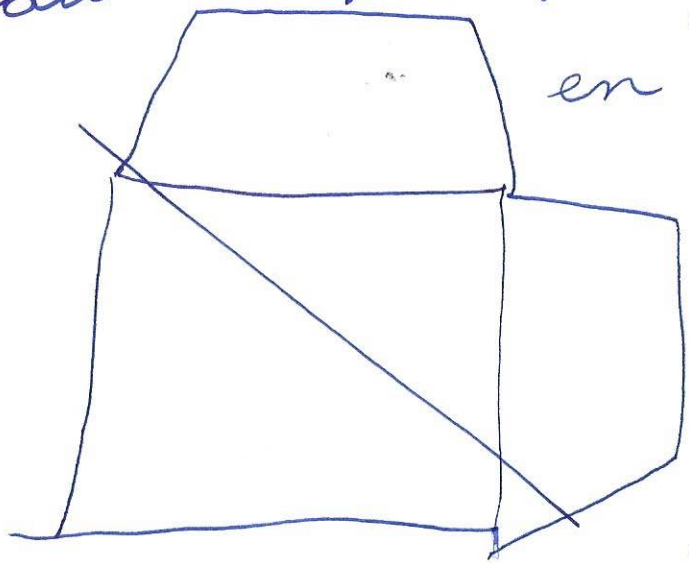

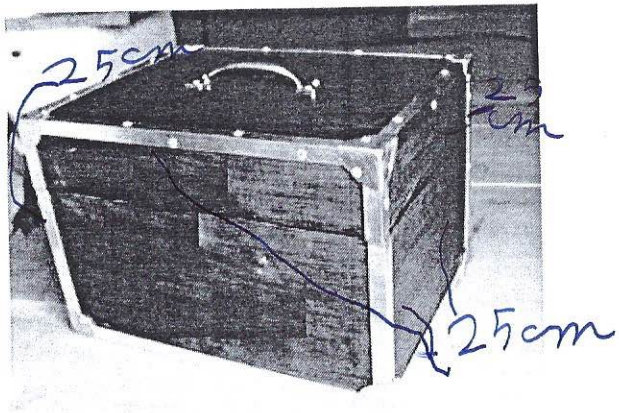

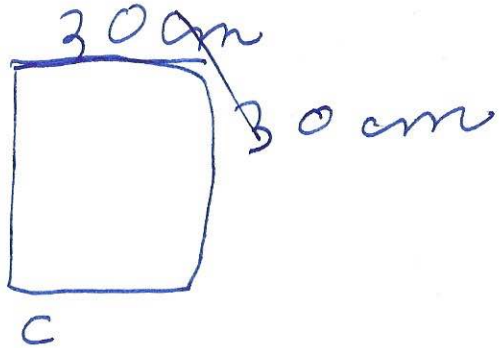

Enoncé :

Prénom :

CM1

Brouillon élève

Je possède 4 cornières de 1m de long chacune avec lesquelles je veux fabriquer l'armature métallique d'une caisse.

Quelles seront les dimensions de la caisse ?

C'est du 1 mètre sur 1 mètre X

Il faut coupée chaque barre en 3.

Cornières :

On a ~~coup~~ coupée 2 barres en 90 cm et avec les 2 restant on les a coupée en 25cm.

Caisse :

Enoncé :

Prénom : CM2

Brouillon élève

Je possède 4 cornières de 1m de long chacune avec lesquelles je veux fabriquer l'armature métallique d'une caisse.

Quelles seront les dimensions de la caisse ?

la caisse mesure 50cm ~~m de long~~
et les bordur font 25 cm ~~cm de long~~

Cornières :

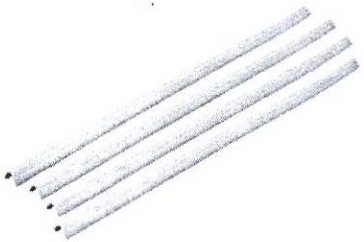

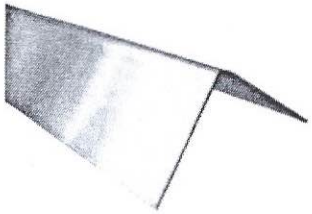

Caisse :

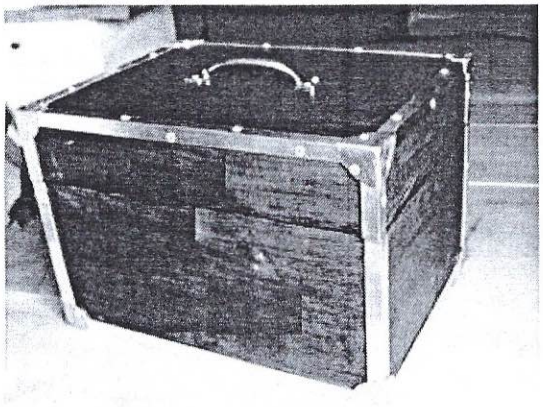

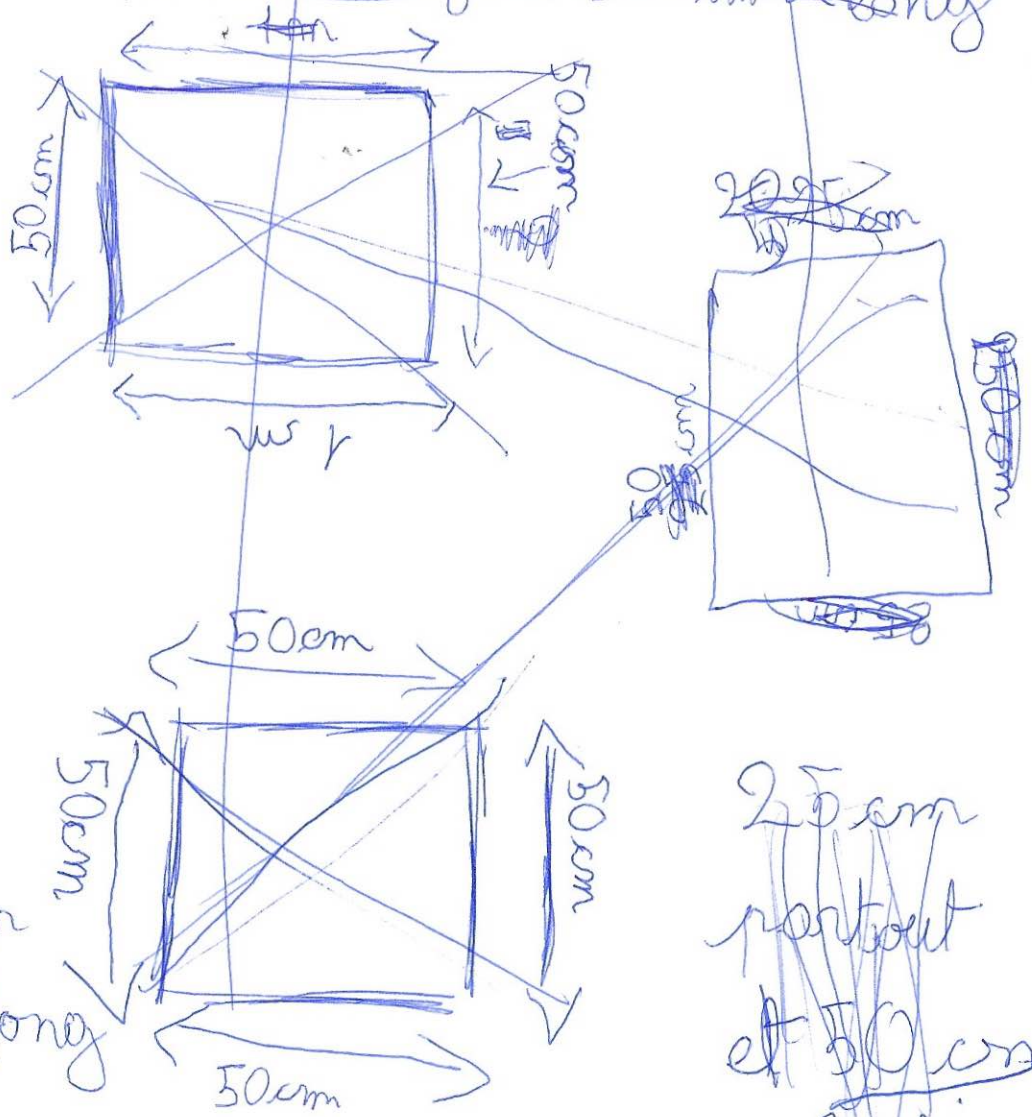

25 cm sur les coter 50 cm de long

25 cm partout et 50 cm aussi

Enoncé :

Prénom : CM2

Brouillon élève

Je possède 4 cornières de 1m de long chacune avec lesquelles je veux fabriquer l'armature métallique d'une caisse.

Quelles seront les dimensions de la caisse ?

Cornières :

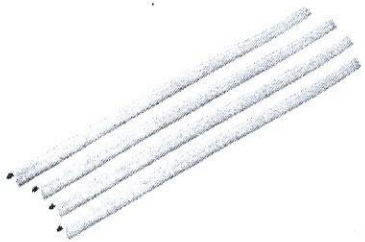

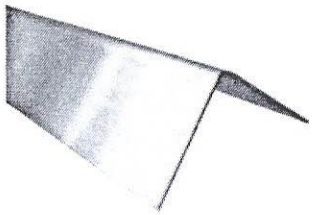

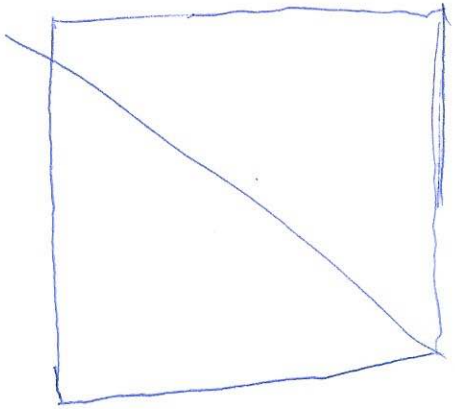

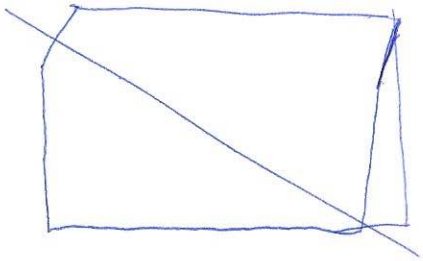

Caisse :

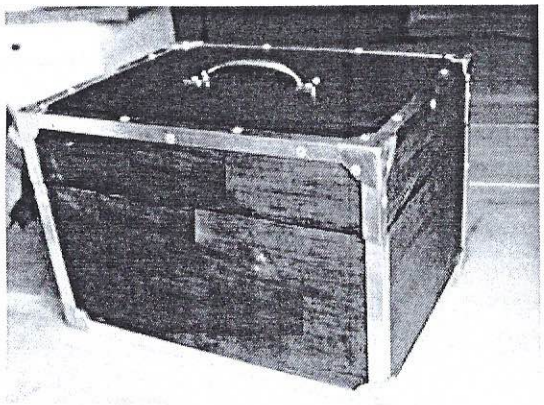

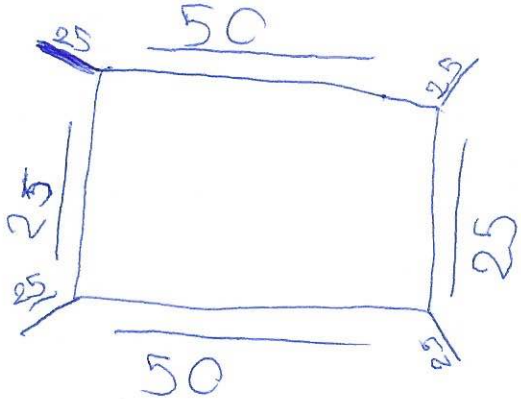

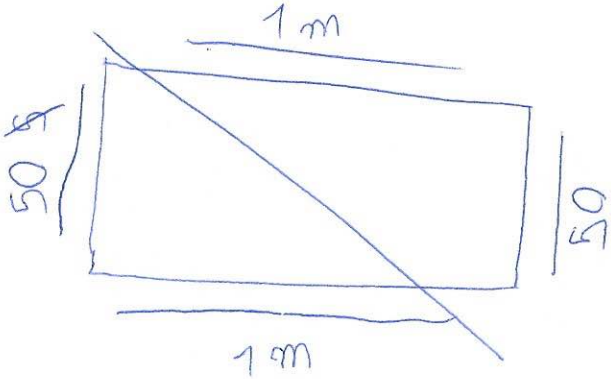